Mesure du volume des liquides et des solides

Une verre pour mesurer le volume d'un liquide

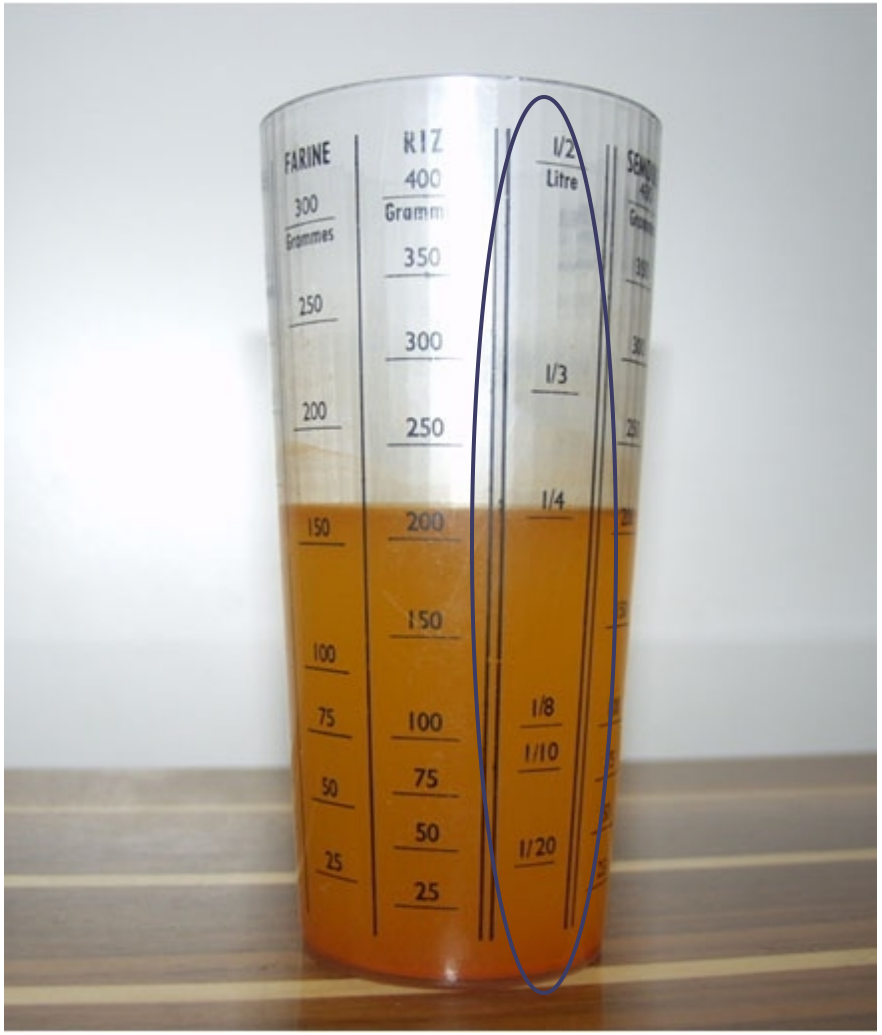

Récipients graduées

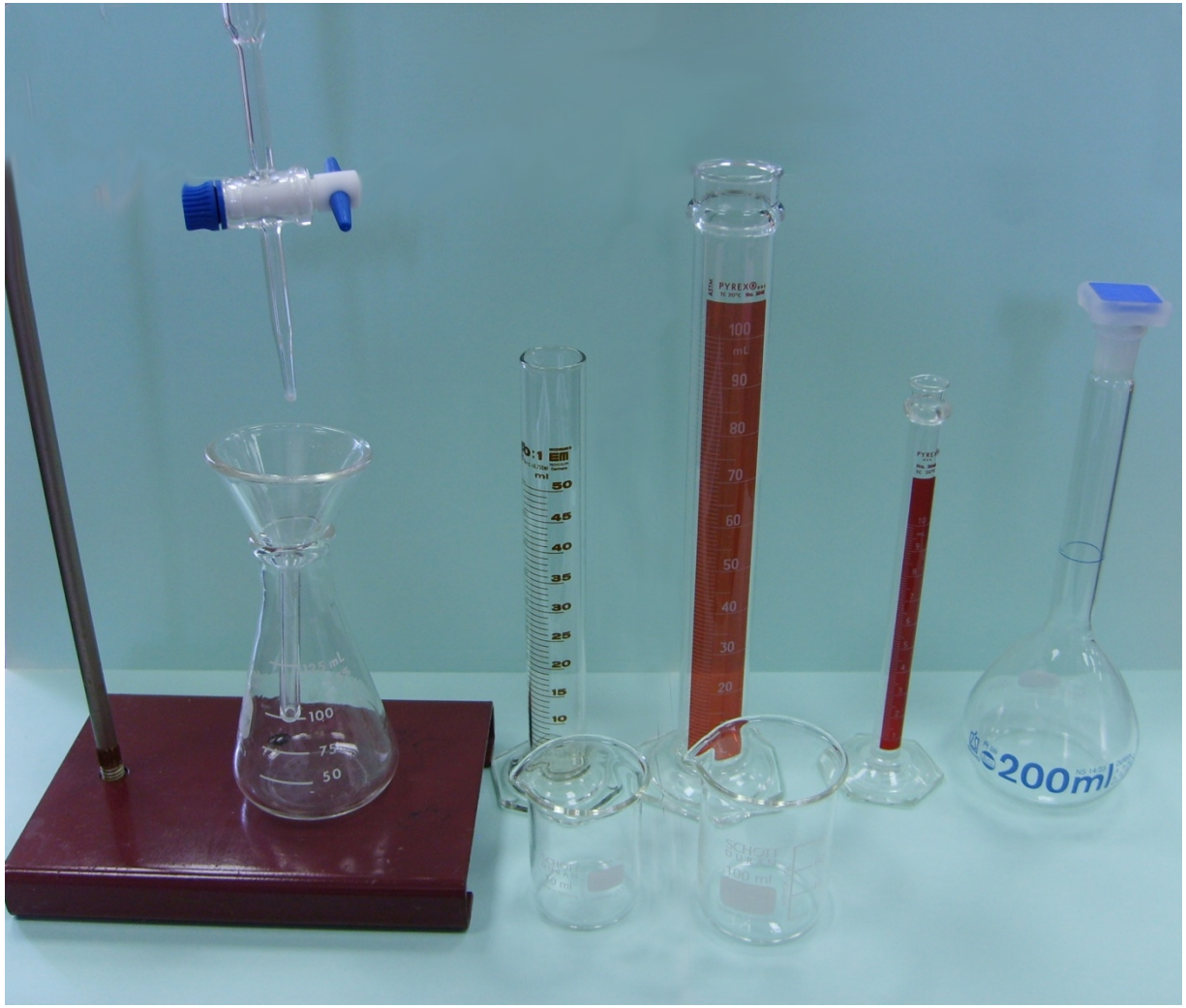

I-Notion de volume

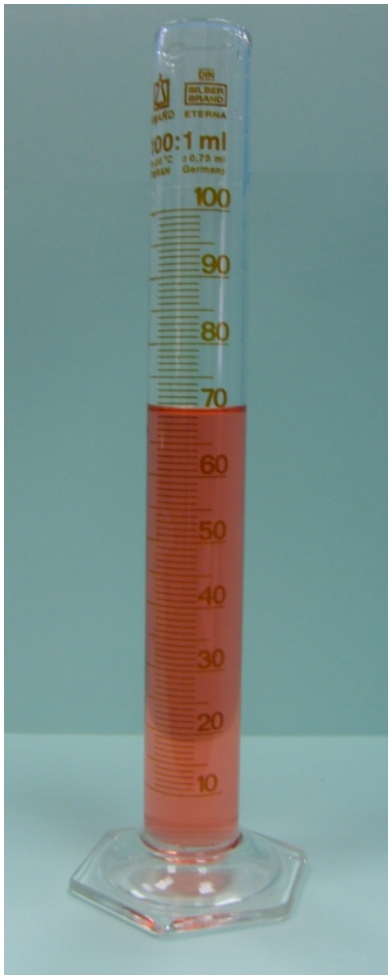

1- définition

✓ Le volume représente l'espace occupé par une substance. Son symbole : V

✓ l'unité de volume du système international est le mètre cube : m^3 ,
l'unité usuelle est le litre : L

($1\ dm^3 = 1L$); ($1\ cm^3 = 1mL$)

2- Conversion d'une unité à l'autre

Multiples de litre

Sous multiples de litre

1 mL	1 cL	1 dL	1 L	1 daL	1 hL	1 kL
1 cm^3			1 dm^3			1 m^3

II- mesure du volume d'un liquide

1-

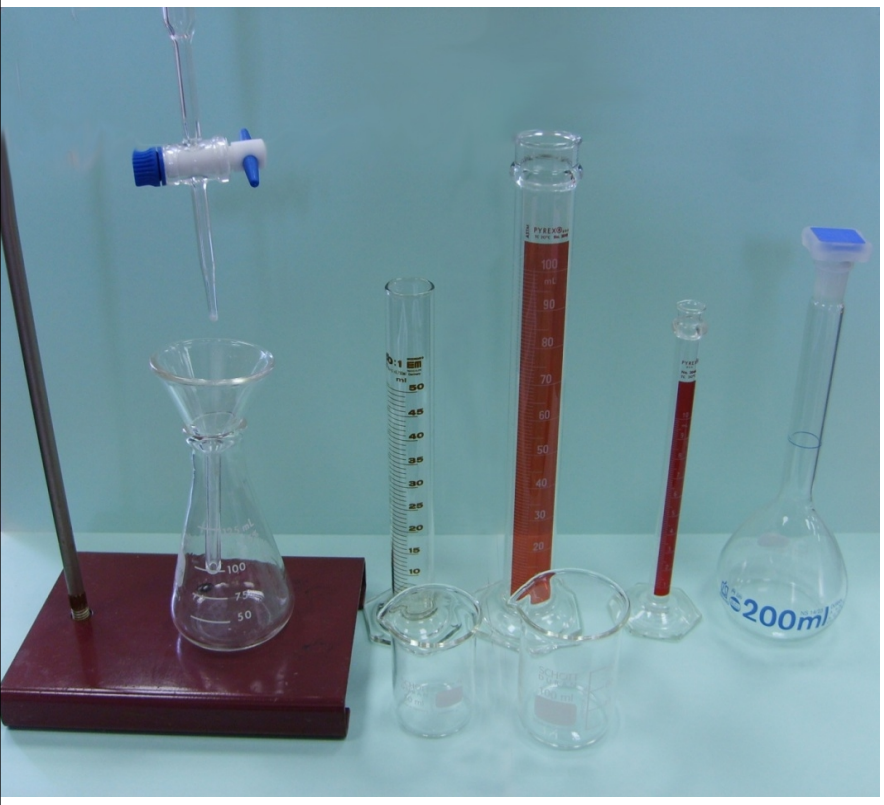

instrument de mesure.

Pour mesurer le volume d'un liquide il suffit d'utiliser de récipient comportant des graduations comme : l'éprouvette graduée.

2-

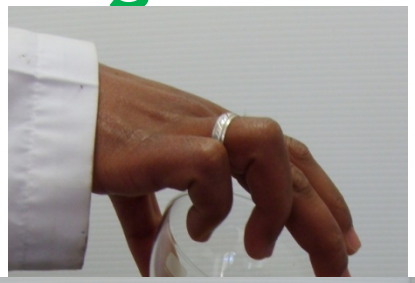

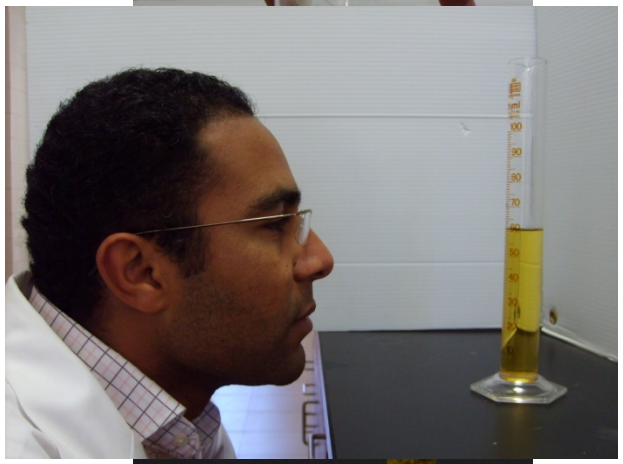

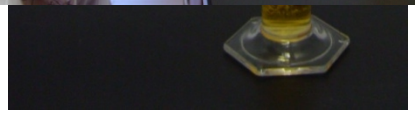

Mesurer avec une éprouvette graduée

1- je verse le liquide dans l'éprouvette graduée

2-

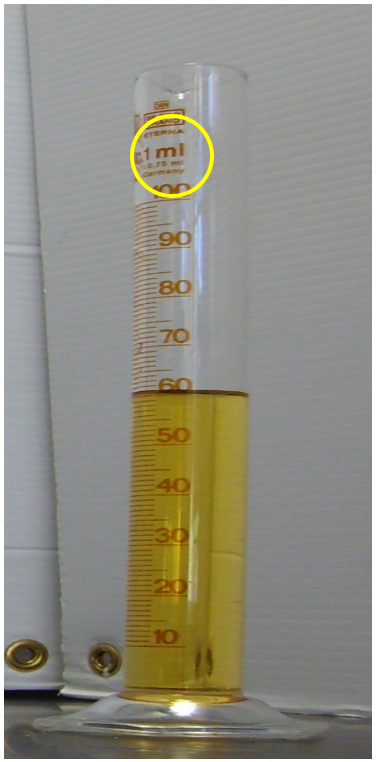

je pose l'éprouvette sur la table

3- je repère sur l'éprouvette:
+ l'unité de mesure et le volume maximal

4-je détermine le volume compris entre deux traits de graduation

10ml ÷ 10 = 1 ml

Exemple

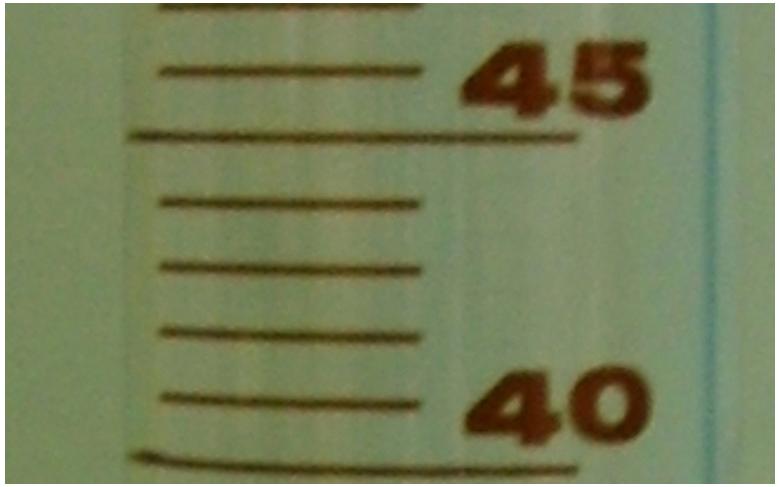

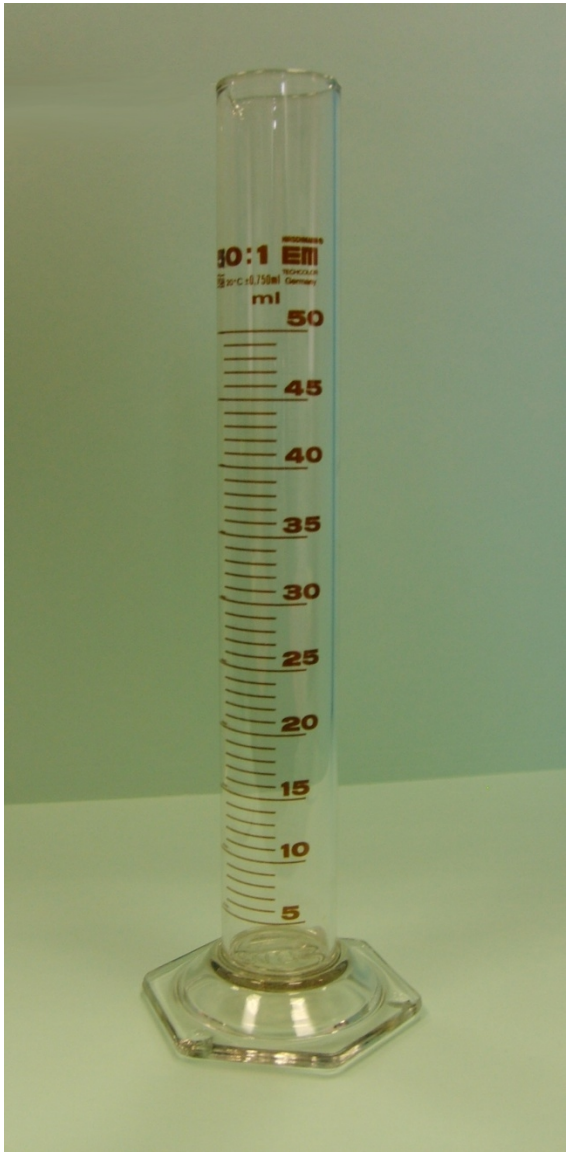

Nombre des divisions entre 40 et 45

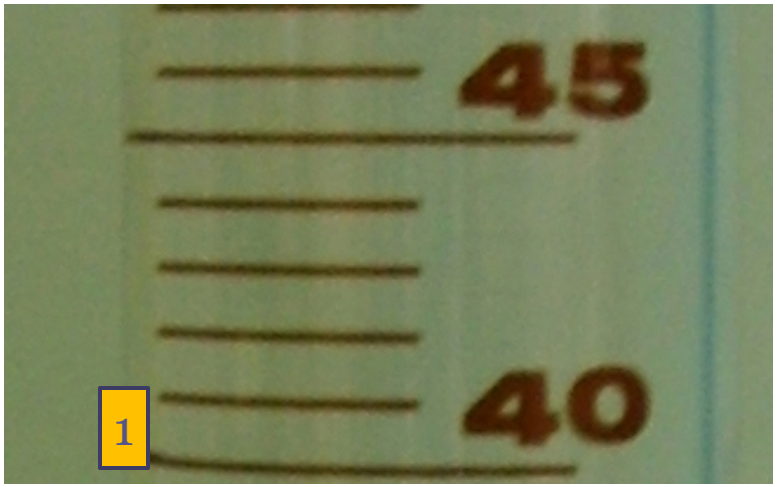

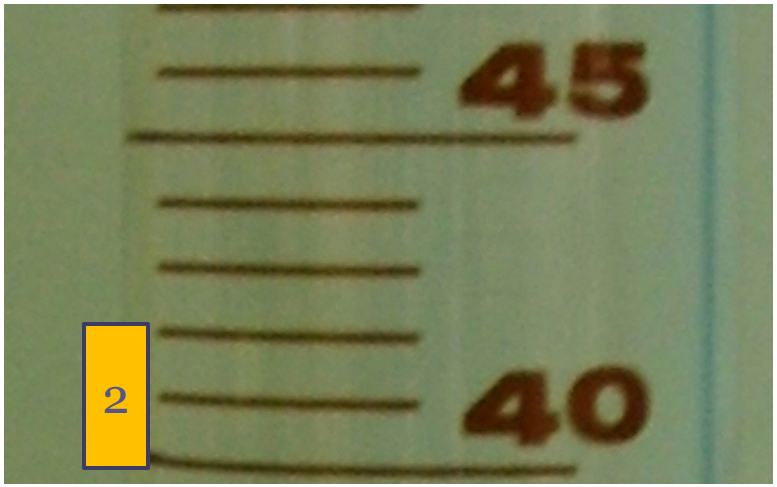
45
40
2

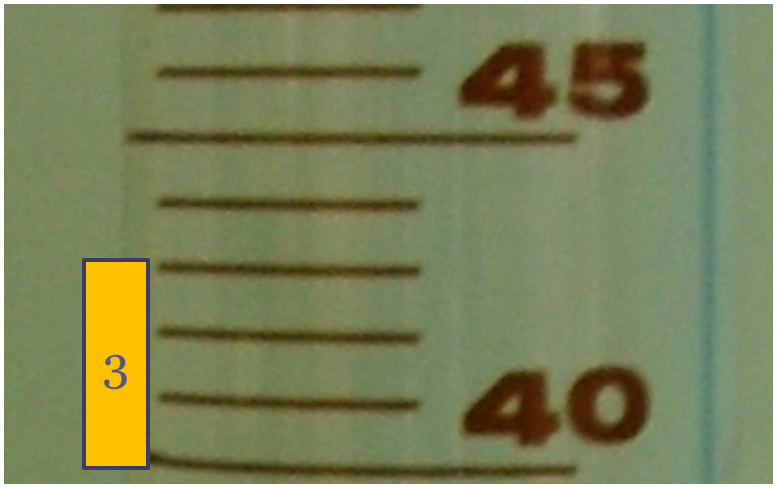
45
3
40

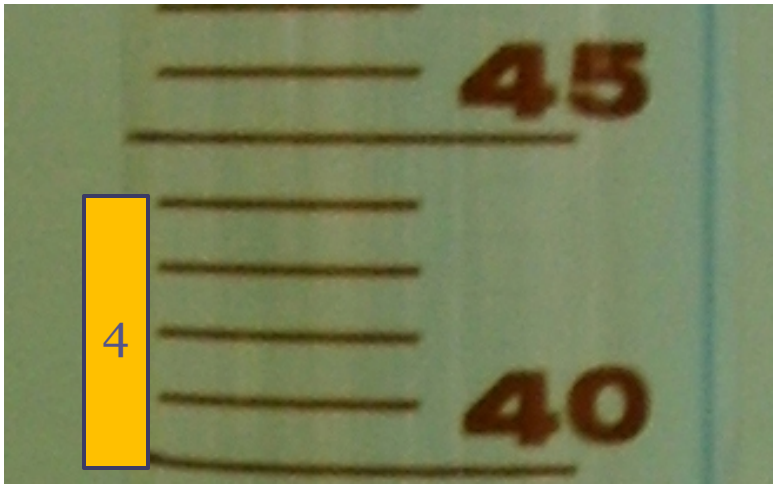
45
4
40

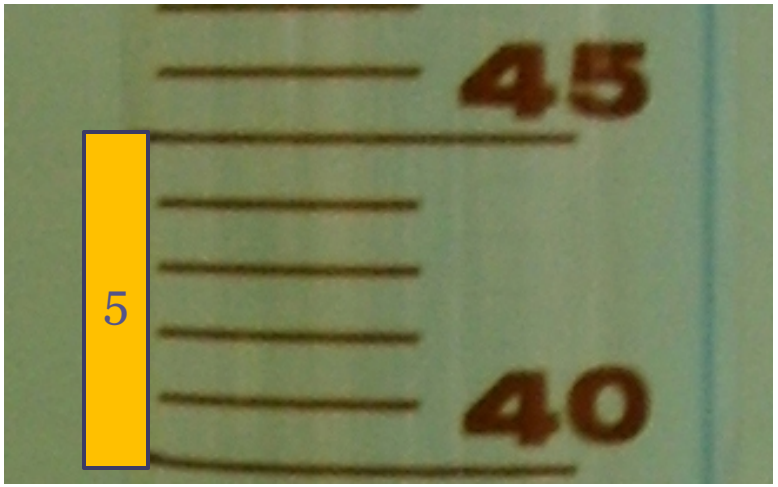

Le volume correspondant à une division

Nombre des divisions entre 40 et 45 est 5 div

$$\frac{45 - 40}{5} = 1 \text{ ml}$$

5- je positionne mes yeux avec la surface libre du liquide.

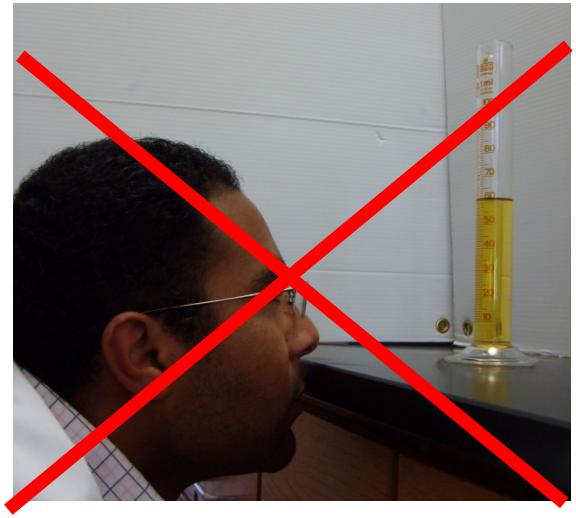

faux

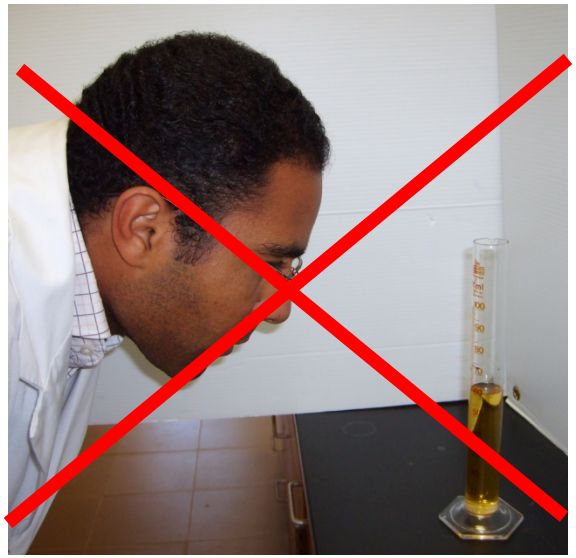

faux

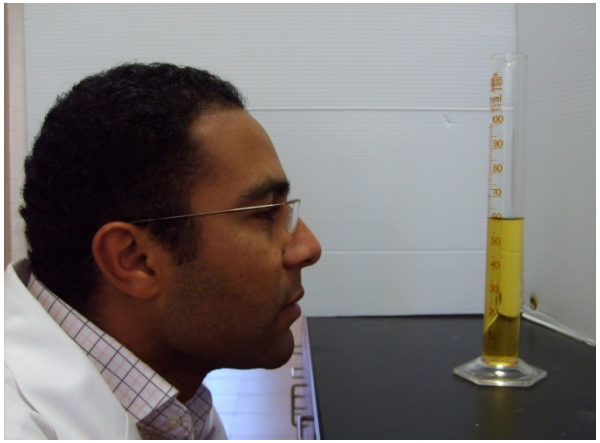

vrai

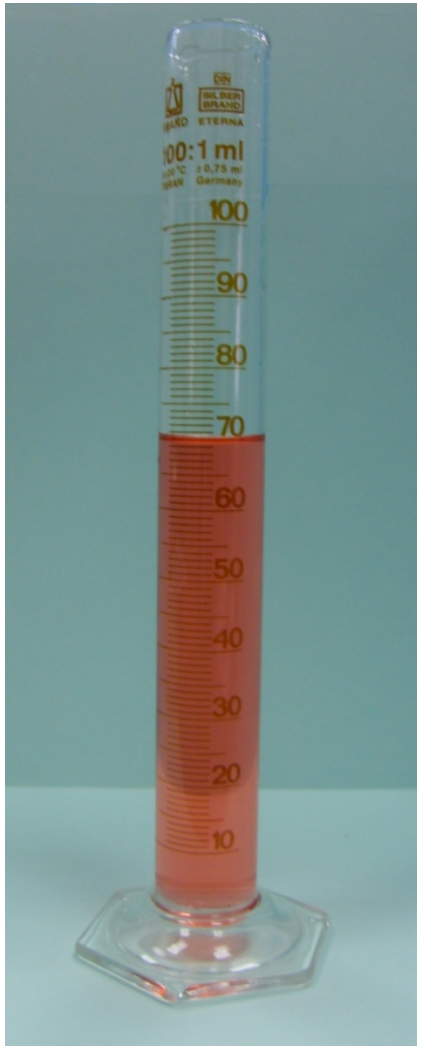

6- je lis le volume du liquide: V= 69 ml

III- mesure du volume d'un solide

1- solide de forme géométrie simple

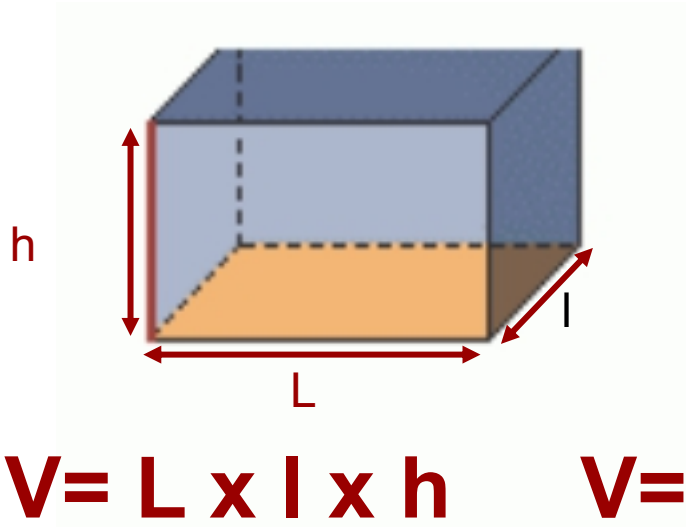

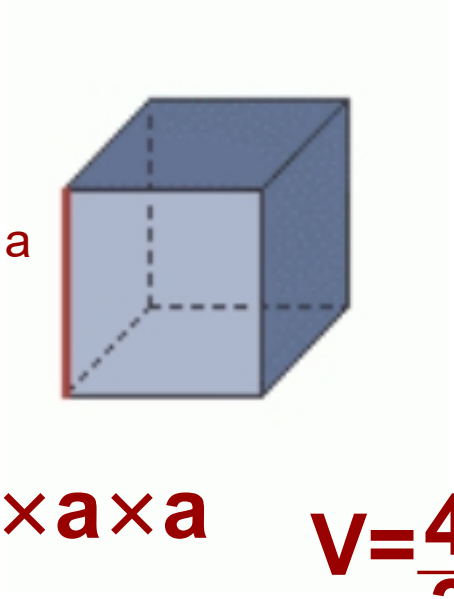

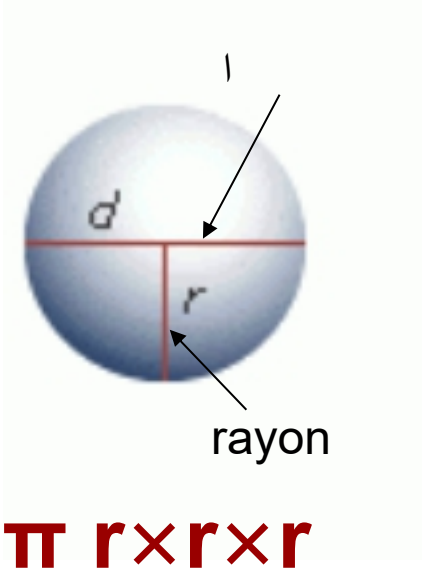

Les formules mathématiques

$V = L \times l \times h$ $V = a \times a \times a$ $V = \frac{4}{3} \pi r \times r \times r$

2- solide de forme géométrie quelconque

1- Le volume V_1 du liquide dans l'éprouvette graduée est:

V_1 =300ml

2- Le volume V_2 du liquide et du solide:

V_2=355ml

3- On déduit le volume V du solide est :

$V = V_2 - V_1 = 55$ ml

ex1

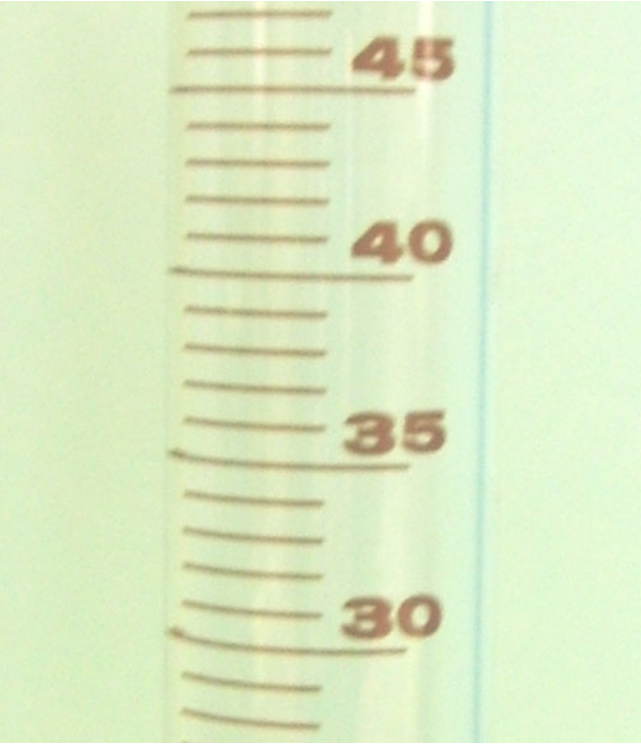

Quel est le volume correspondant à une division

Ex 2

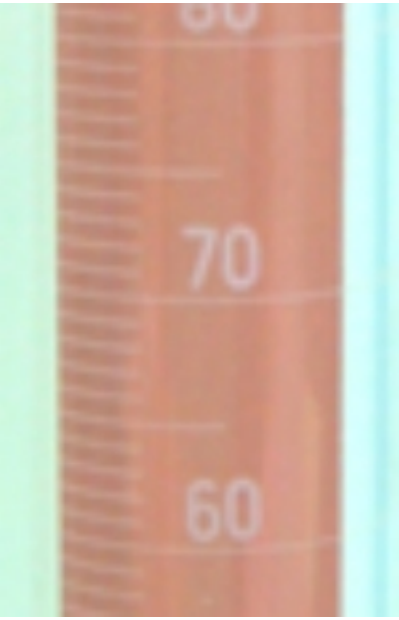

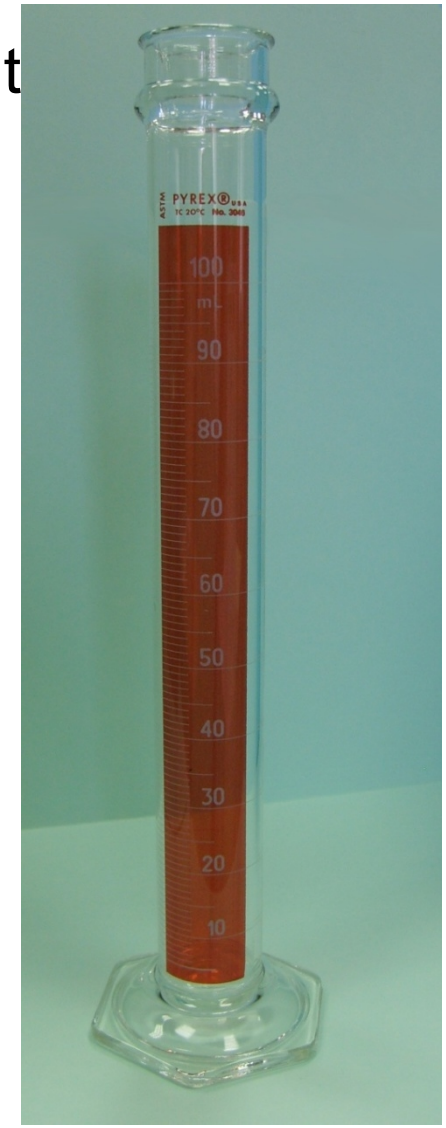

Quel est le volume correspondant à une division